Educadora: María Paz Sagredo	
Asistente: Gabriela Venegas.	

Ficha matemáticas N°1

Observa las imágenes

- Cuenta los elementos y colorea el cuadrado con el número que corresponda al conjunto

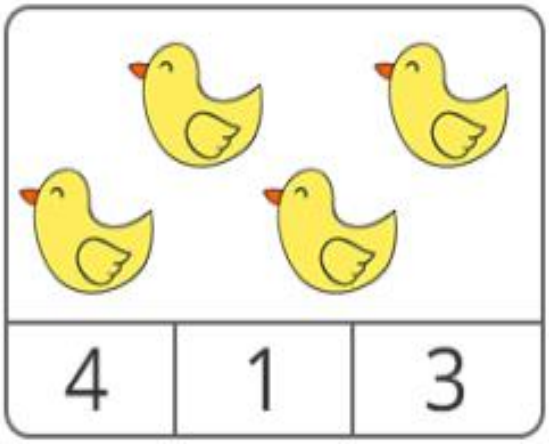

4	1	3

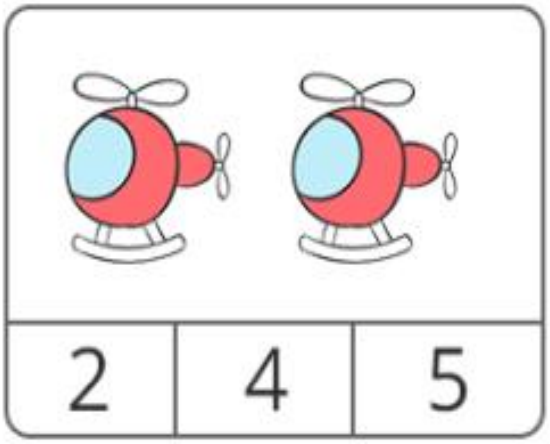

2	4	5

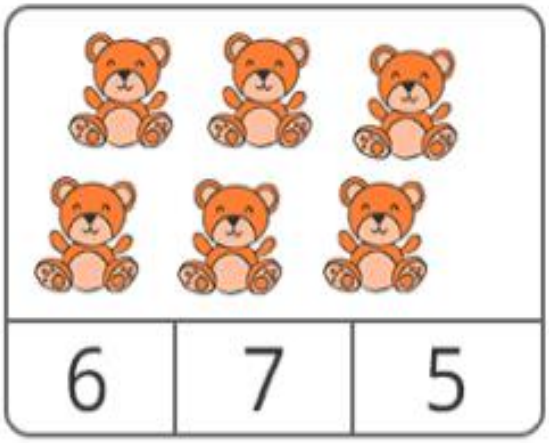

6	7	5

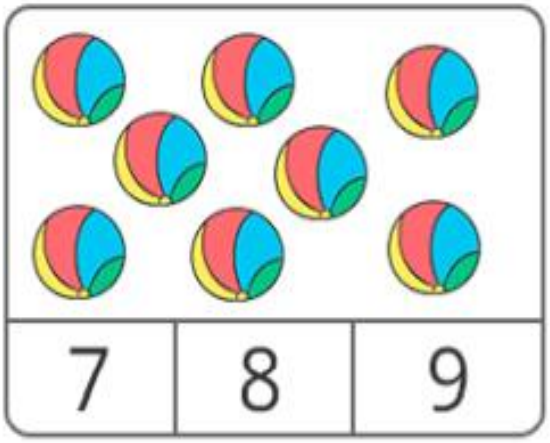

7	8	9

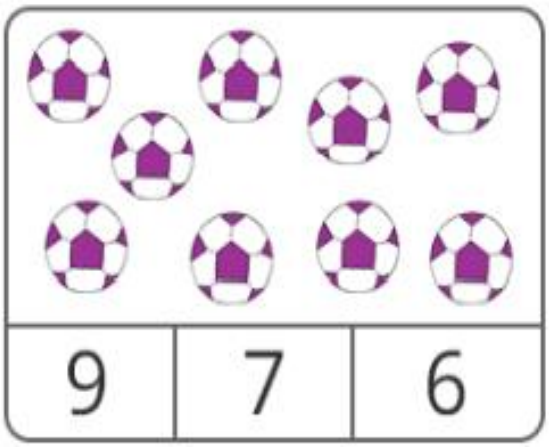

9	7	6

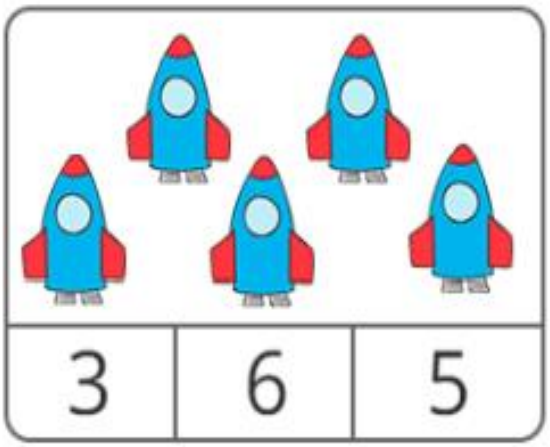

3	6	5

Educadora: María Paz Sagredo	
Asistente: Gabriela Venegas.	

Ficha matemáticas N°2

Observa los siguientes números.

- Identifica el número que corresponde. Colorea la respuesta correcta.

a)

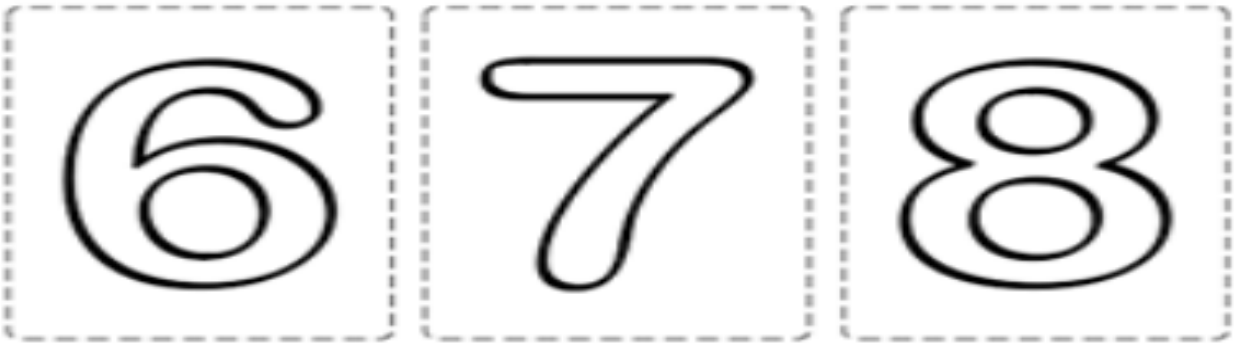

¿Cuál es el número siete?

b)

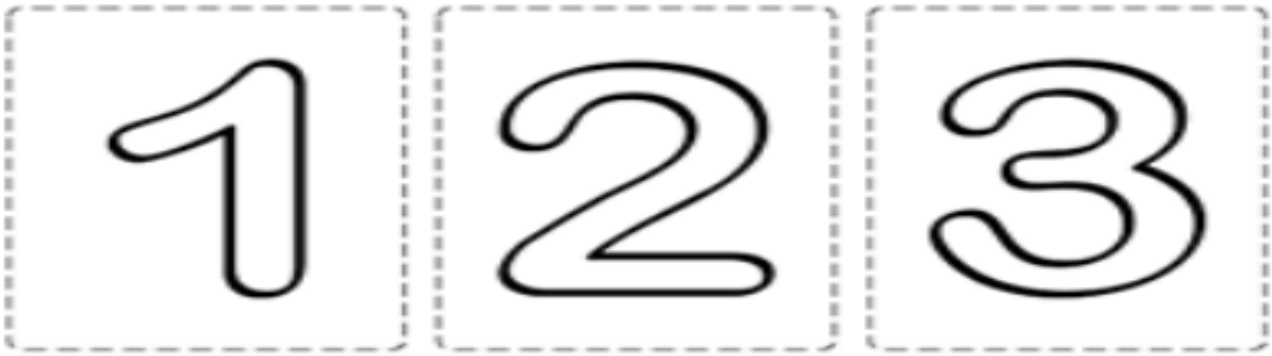

¿Cuál es el número uno?

c)

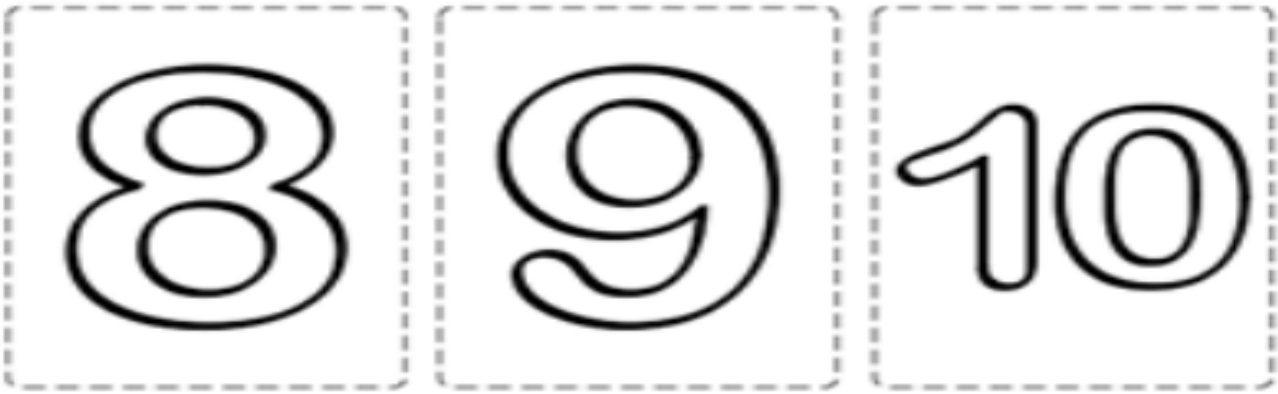

¿Cuál es el número diez?